Cylinder

Q: Circle, count and write the number of cylinders in the blank:

_____	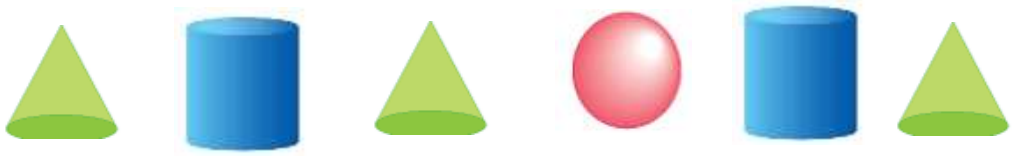
_____	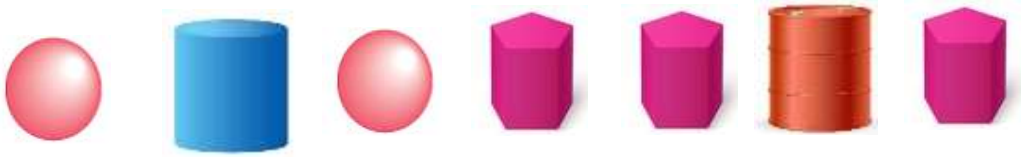
_____	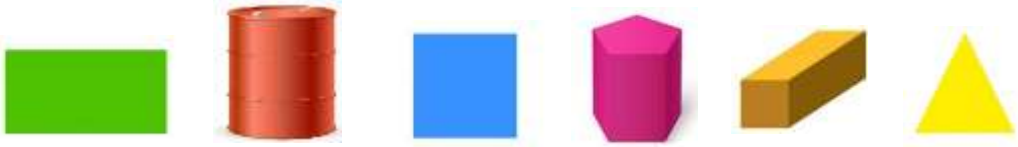
_____	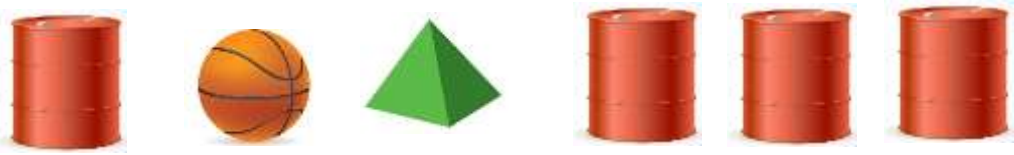
_____	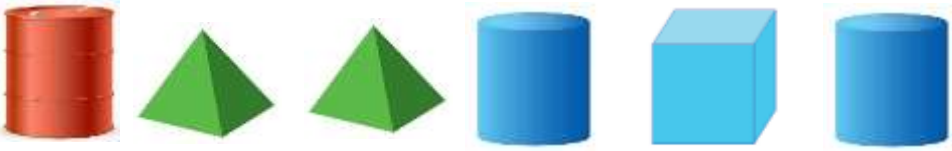